LE PROIEZIONI ORTOGONALI

AREA 2 PAG 63 DEL LIBRO DI TESTO DISEGNO E LABORATORIO DI GIANNI ARDUINO

1. LEGGERE IL TITOLO DELL'ESERCIZIO
2. CERCARE DI RICONOSCERE LA FORMA GEOMETRICA SOLIDA NEL DISEGNO A COLORI RIPORTATO SUL LIBRO (SE NON FOSSE FACILE ALLORA ANDARE ALLA PAG 20 "NOMENCLATURA GEOMETRICA" OPPURE RIPRENDERE IL LIBRO DI GEOMETRIA DELLE ELEMENTARI)
3.

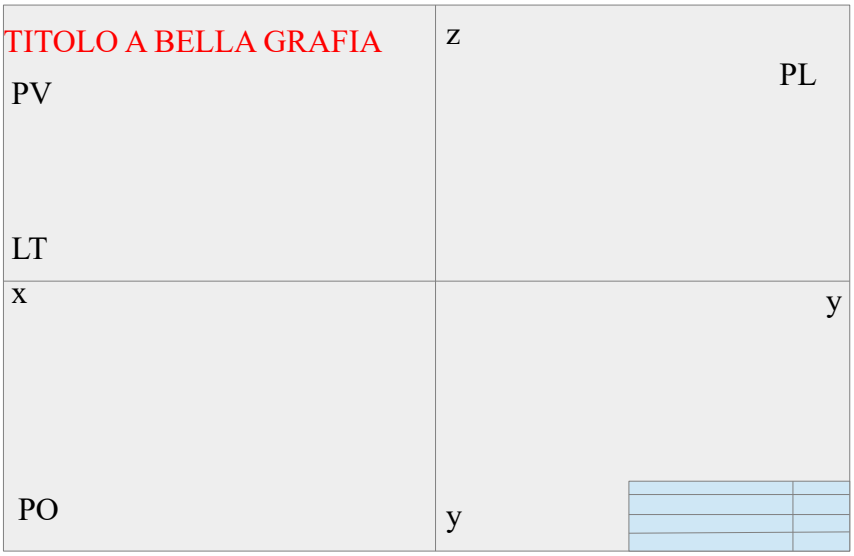

PREPARARE IL FOGLIO DA DISEGNO: TITOLO, SCRITTE (*PO, PV, PL ,PIANTA, PROSPETTO, FIANCO, LT X,Y,Z*), CARTIGLIO DI AUTOVALUTAZIONE

4. INIZIARE LA PROIEZIONE ORTOGONALE DEL SOLIDO A PARTIRE DAL PIANO DOVE SI VEDE IL POLIGONO REGOLARE O NO DELLA BASE: QUADRATO, ROMBO, PENTAGONO, ESAGONO, CIRCONFERENZA ECC.

   PER SAPERE DA COSA INIZIARE È SUFFICIENTE LEGGERE IL TITOLO E STABILIRE LE MISURE (O DEL RAGGIO O DEL LATO, L'ALTEZZA ECC)

   - SE IL TITOLO È "PARALLELEPIPEDO", CARATTERISTICA PRINCIPALE DI ESSO È QUELLA DI AVERE TUTTE LE BASI DI FORMA RETTANGOLARE: BISOGNA INIZIARE A DISEGNARE UNO DEI RETTANGOLI O SUL P.O. SUL P.V. O SUL P.L. (ES 1 PAG 68)
   - SE IL TITOLO È "PRISMA TRIANGOLARE", LA CARATTERISTICA DEL PRISMA È AVERE DUE BASI DI FORMA TRIANGOLARE: BISOGNA INIZIARE A DISEGNARE LA BASE TRIANGOLARE SUL PIANO (P.O., P.V. O P.L.) DOVE LA RAPPRESENTA IL LIBRO (ES 3 PAG 69)
   - SE IL TITOLO È "PIRAMIDE PENTAGONALE, CARATTERISTICA DI ESSA È LA BASE PENTAGONALE, PERTANTO BISOGNA PARTIRE A DISEGNARE DALLA BASE PENTAGONALE SUL PIANO (P.O., P.V. O P.L.) DOVE LA RAPPRESENTA IL LIBRO (ES 9 PAG 71).

I POLIGONI SONO STATI OGGETTO DI STUDIO L'ANNO PASSATO; SE VI FOSSERO DUBBI È NORMALE ANDARE A RIVEDERE LE PAGINE DEL LIBRO CHE SONO SERVITE ALLA LORO COSTRUZIONE.

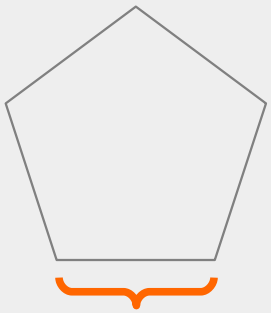

PROIEZIONE ORTOGONALE DI UNA PIRAMIDE PENTAGONALE

PV

z

PL

LT

x

y

PO LATO DEL POLIGONO A PIACERE

y

5. TERMINARE LA VISTA SCELTA (PIANTA, PROSPETTO O FIANCO) COSÌ COME È DISEGNATA SUL LIBRO E NUMERARE I VERTICI DEL SOLIDO

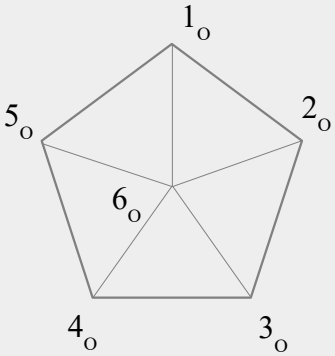

PROIEZIONE ORTOGONALE DI UNA PIRAMIDE PENTAGONALE

PV

z

PL

LT

x

y

PO

y

6. PROIETTARE TUTTI I VERTICI SUGLI ALTRI PIANI (I DUE RIMANENTI) CON LINEE ORTOGONALI AGLI ASSI!

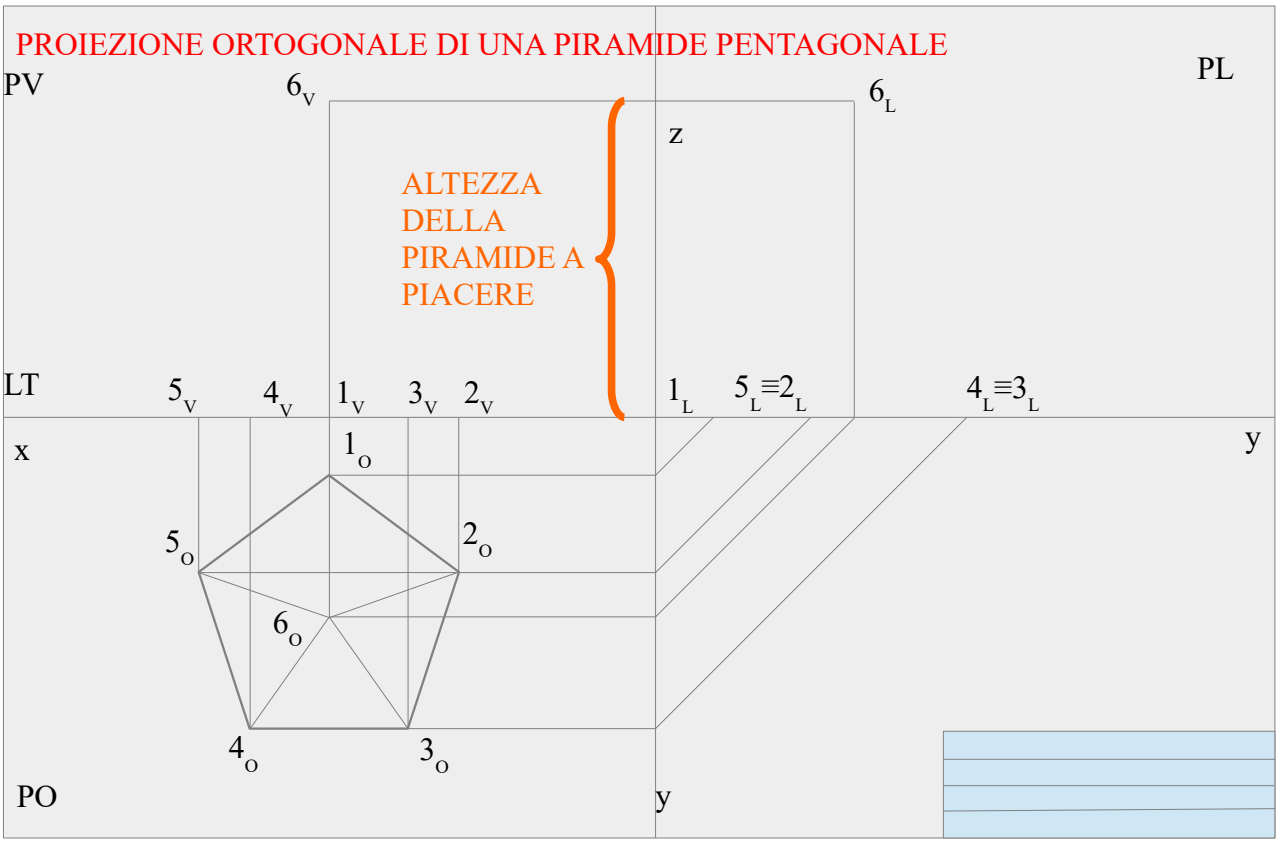

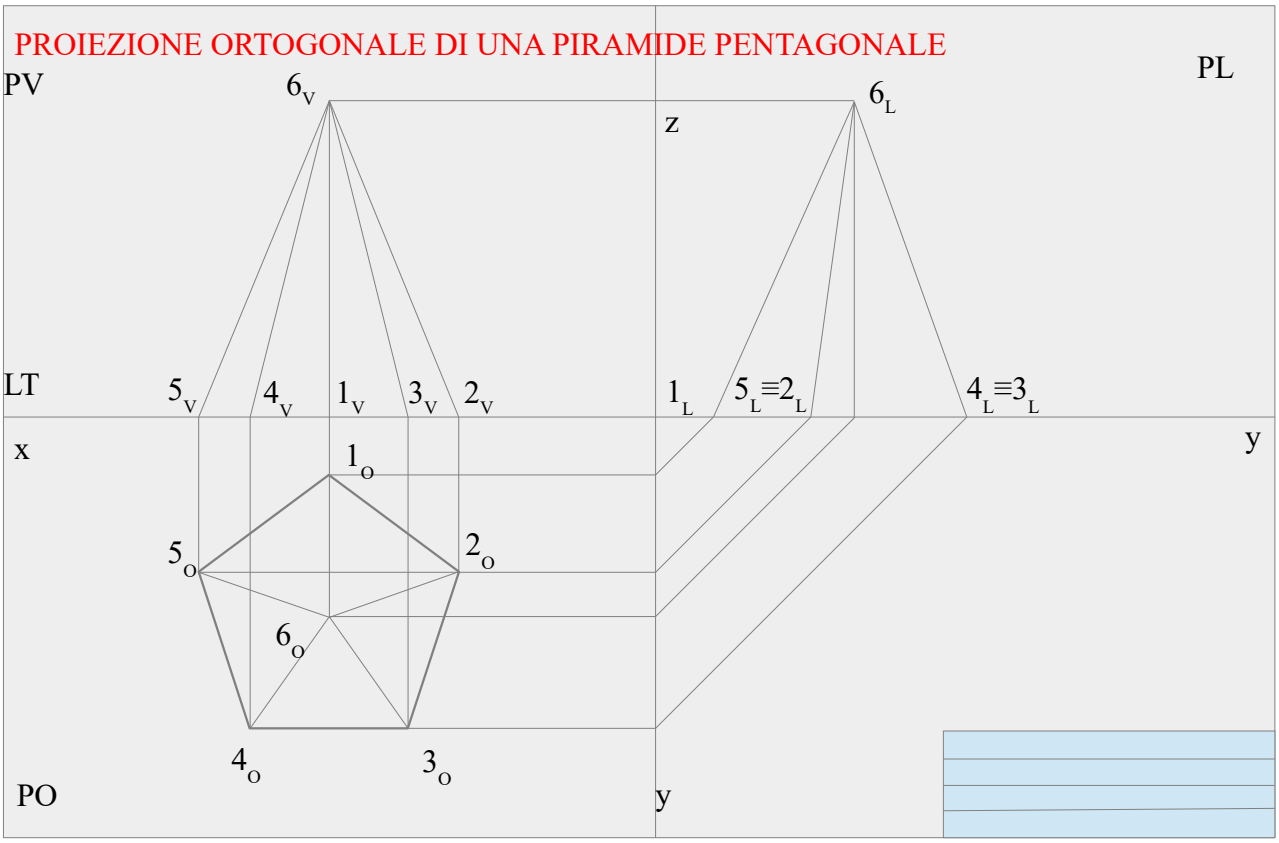

NOTA BENE: I PUNTI DA 1 A 5 SONO ADERENTI AL PIANO ORIZZONTALE (P.O.) PERCIÒ QUANDO SONO PROIETTATI FINISCONO SULLA LINEA DI TERRA (L.T.);
IL PUNTO 6 INVECE, CHE È IL VERTICE ALTO DELLA PIRAMIDE, DEVE ESSERE POSIZIONATO DISTANTE DALLA BASE QUANTO È LA MISURA DELL'ALTEZZA DELLA PIRAMIDE (A PIACERE)

7.

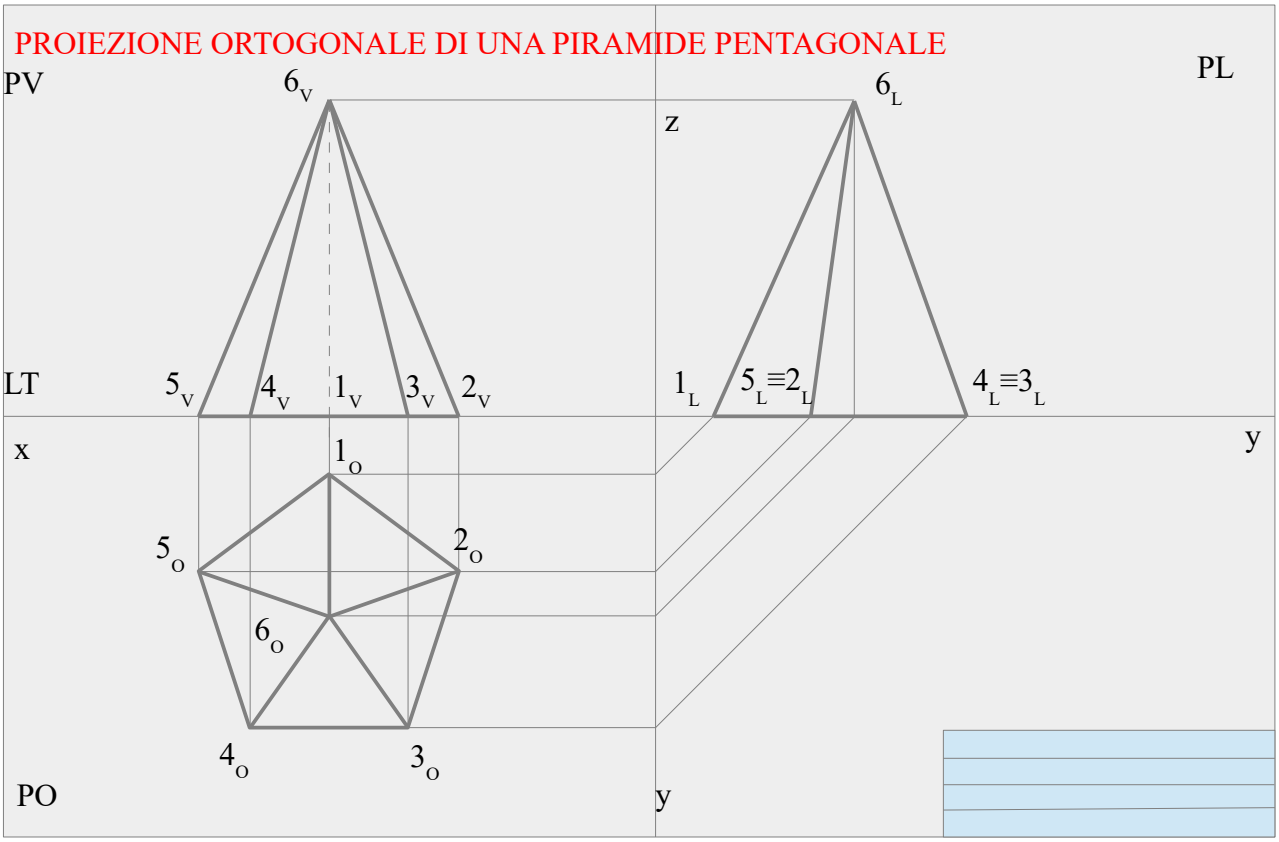

RIPASSARE CON LA MATITA 2H O 3H TUTTI GLI SPIGOLI IN VISTA E TRATTEGGIARE QUELLI NASCOSTI LASCIANDOLI SOTTILI

8.

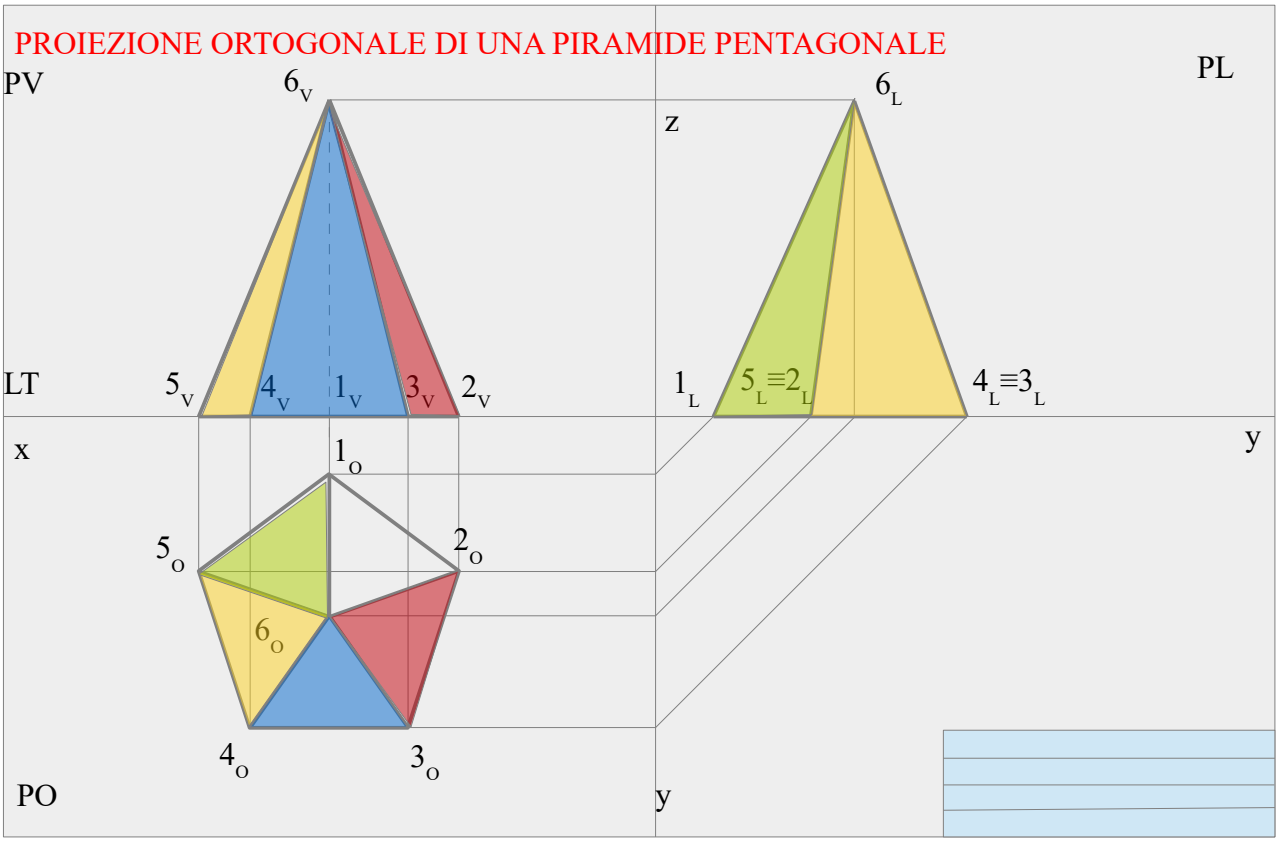

COLORARE CON ATTENZIONE TUTTE LE FACCE IN VISTA

9. CONTROLLARE DI AVER FATTO TUTTO